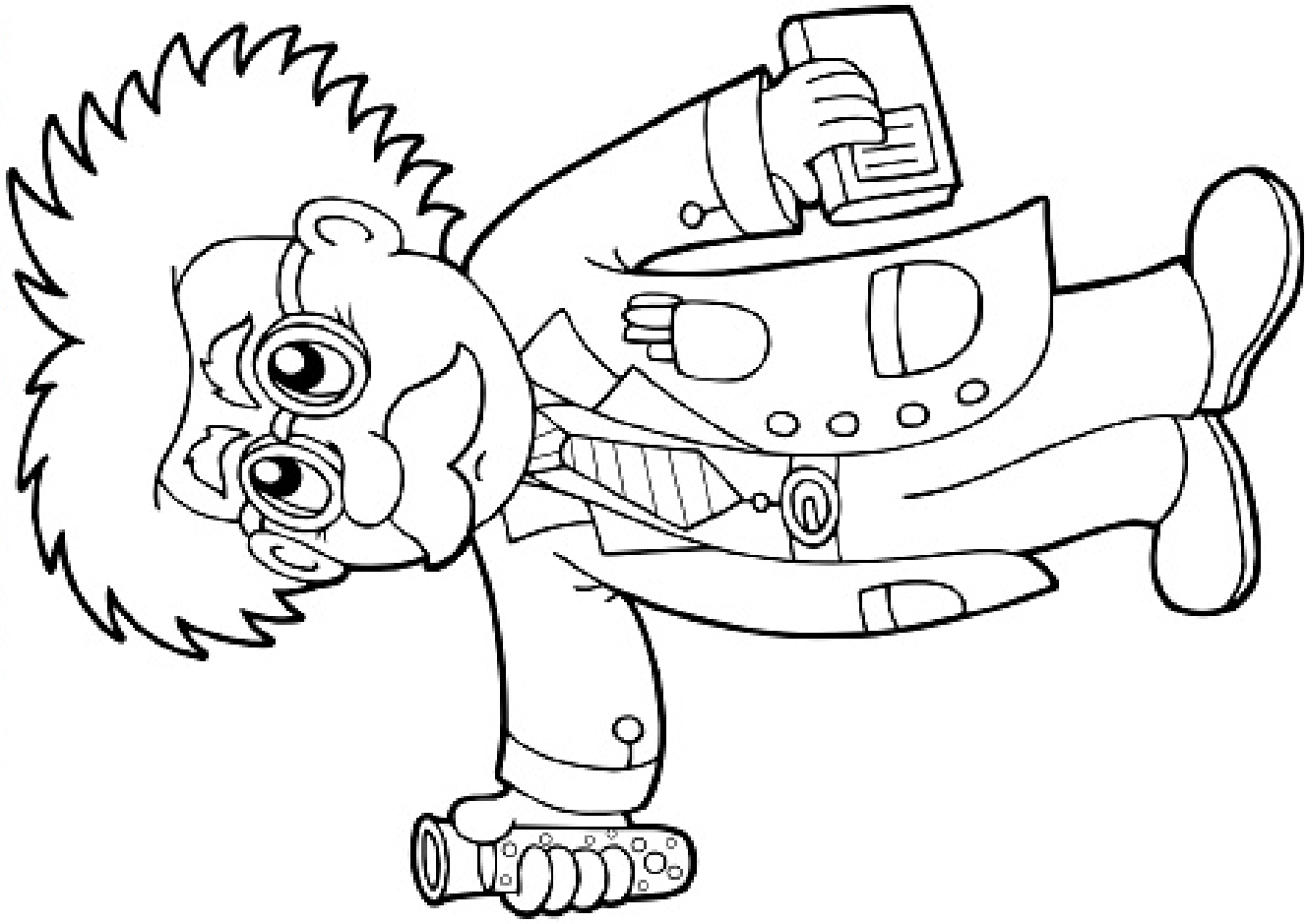

Vymaluj šíleného vědce, aby sis ním mohl/a dozdobit složku…

Dokresli si pas cestovatele:

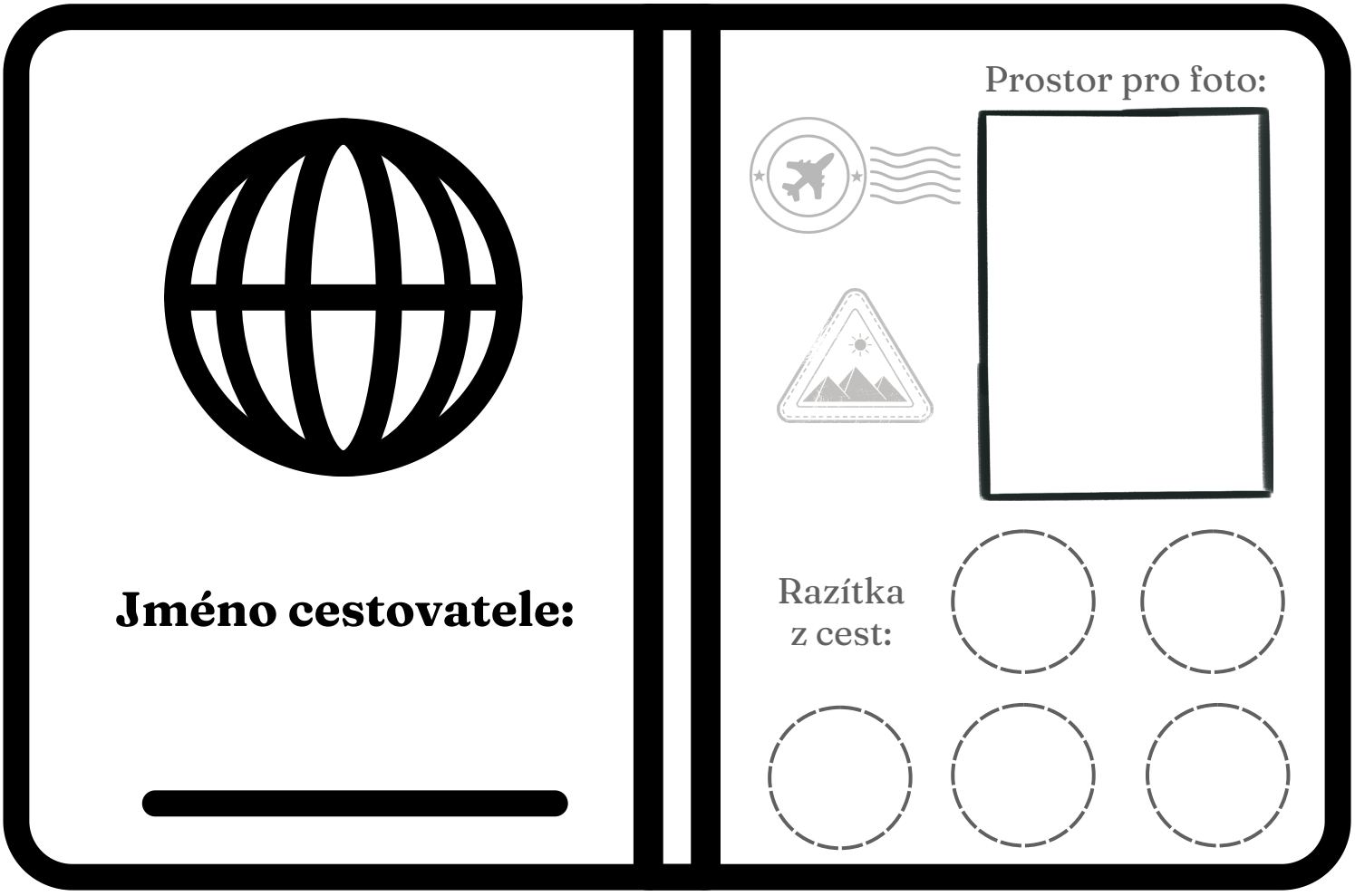

Zaznač si do mapy cestu vaší výpravy:

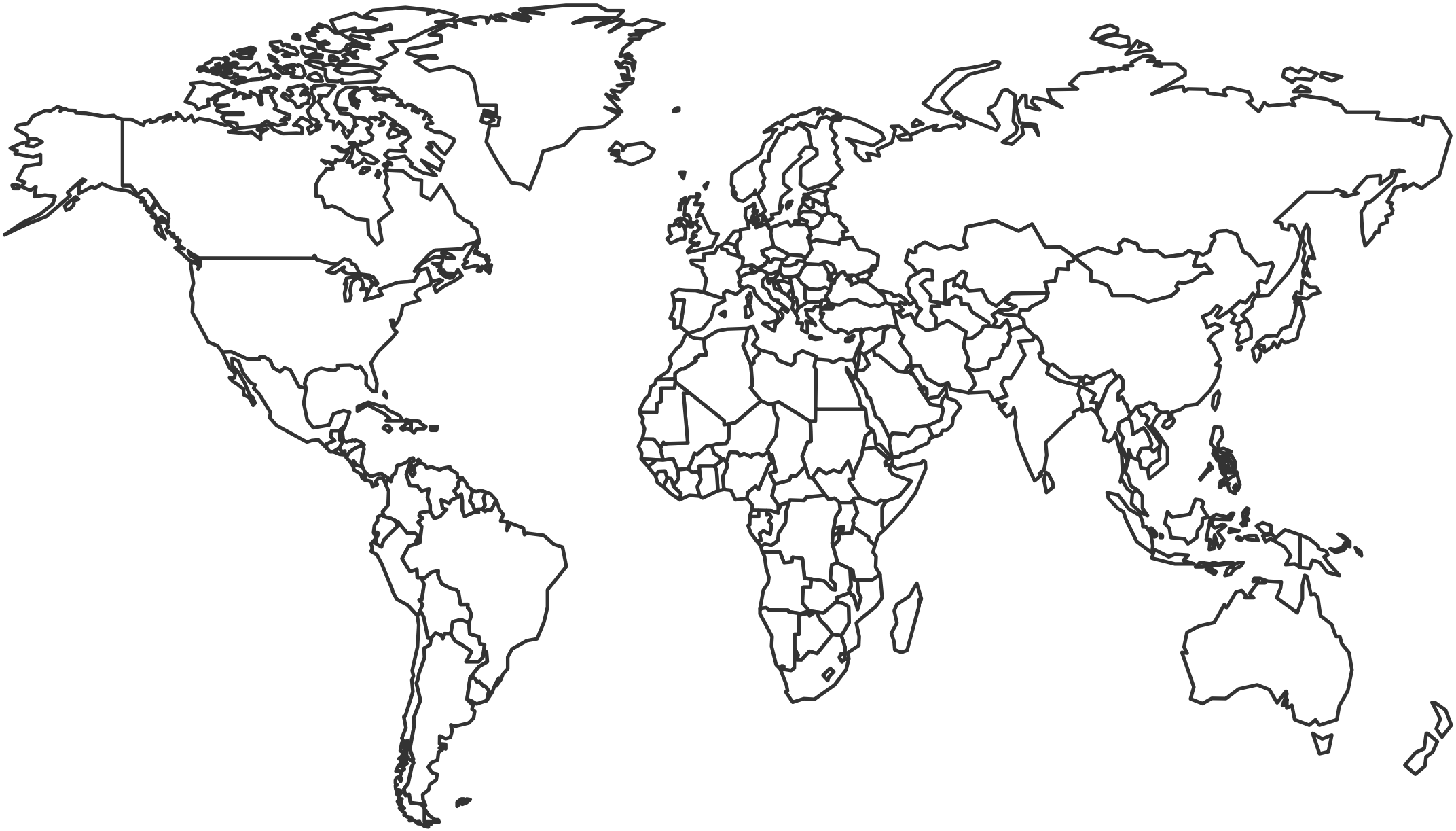

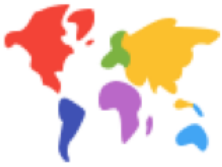

Doplň sčítací tabulky.

+	25	58	212	317
650				
377				
29				
413				
74				

+			36	115
512		*654*		
560	*740*			
			41	
75				
				897

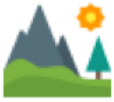

Doplň hady.

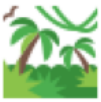

+ 37 + 133 – 260 – 18 + 328

301 → ☐ → ☐ → ☐ → ☐ → ☐

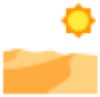

+ 159 – 63 + 244 – 136 – 80

☐ → ☐ → *250* → ☐ → ☐ → ☐

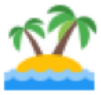

– 477 – 56 + 44 + 70 + 147

☐ → ☐ → ☐ → *175* → ☐ → ☐

+ 445 + 175 – 424 + 333 – 90

☐ → ☐ → ☐ → ☐ → ☐ → *600*

Najdi 14 rozdílů:

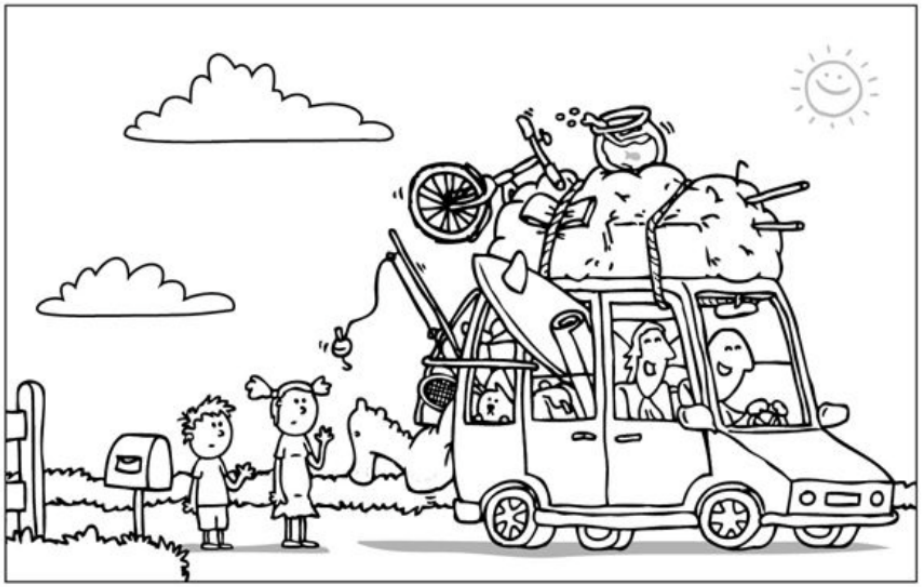

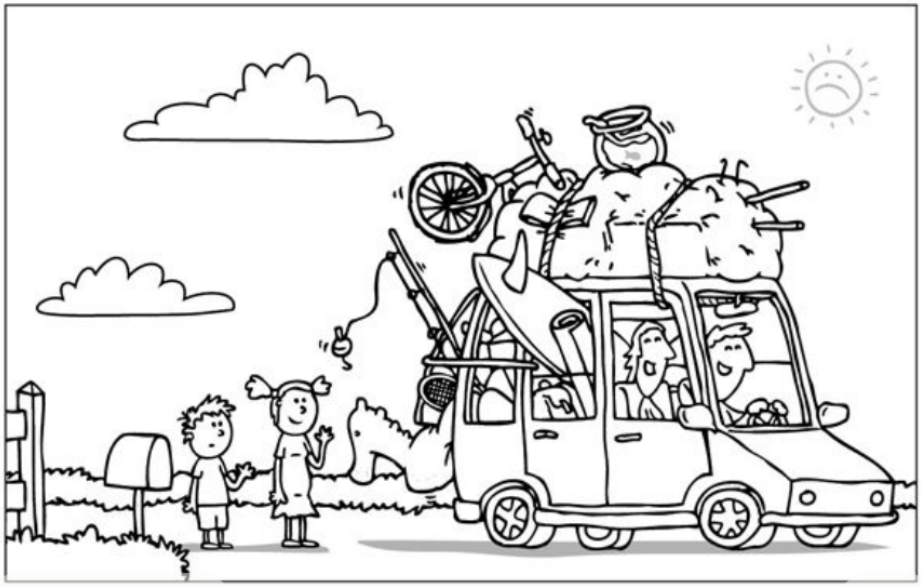

Najdi 14 rozdílů:

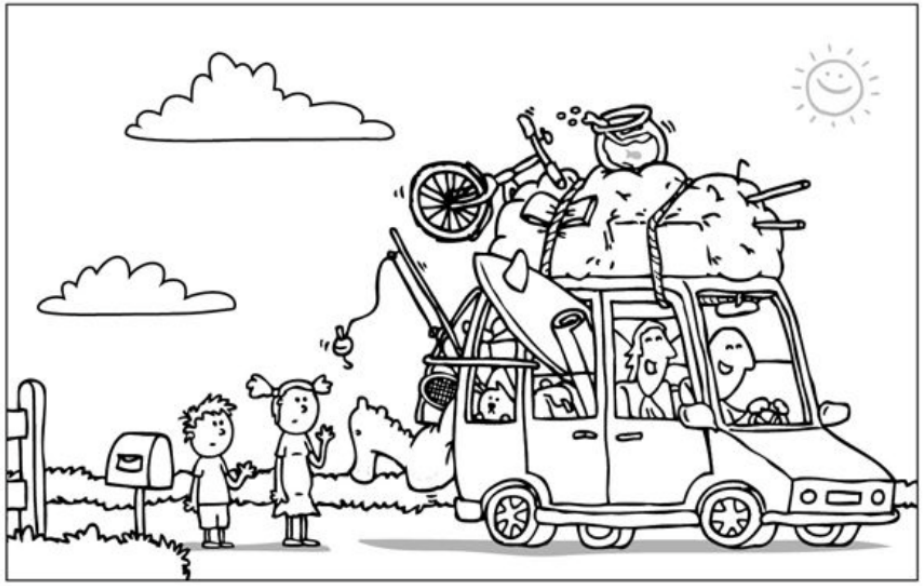

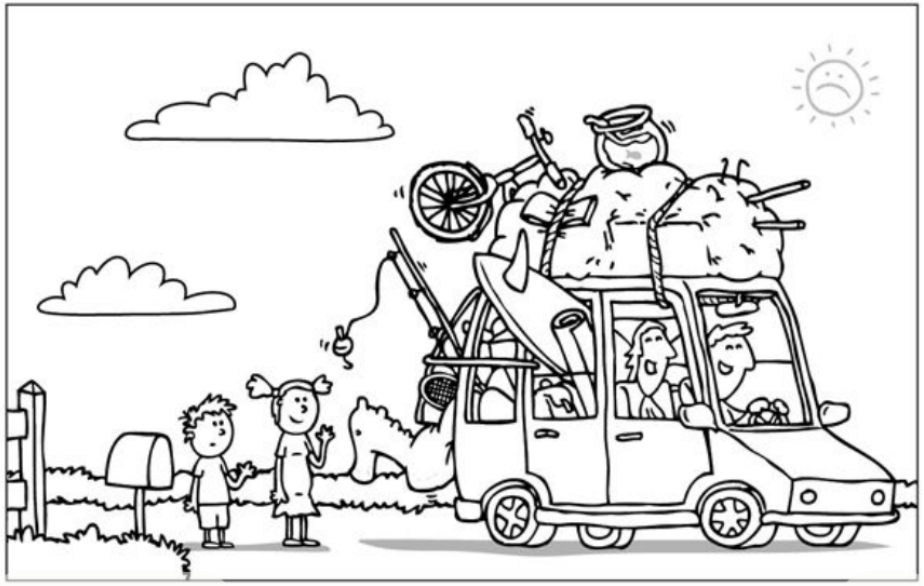

Vylušti následující přesmyčky a napiš názvy států, které se tam schovávají:

1. ZLAÍEIBR → _____
2. ÁLITIE → _____
3. CENFRAI → _____
4. KÁČES AKUPILBRE → _____
5. NKSOVSELO → _____
6. KOSUR → _____
7. NAČÍ → _____
8. LOSKOP → _____
9. KOSKARUO → _____
10. DIIEN → _____
11. KONSPOJA → _____

Vylušti následující přesmyčky a napiš názvy států, které se tam schovávají:

1. ZLAÍEIBR → _____
2. ÁLITIE → _____
3. CENFRAI → _____
4. KÁČES AKUPILBRE → _____
5. NKSOVSELO → _____
6. KOSUR → _____
7. NAČÍ → _____
8. LOSKOP → _____
9. KOSKARUO → _____
10. DIIEN → _____
11. KONSPOJA → _____